45* Les aires

1

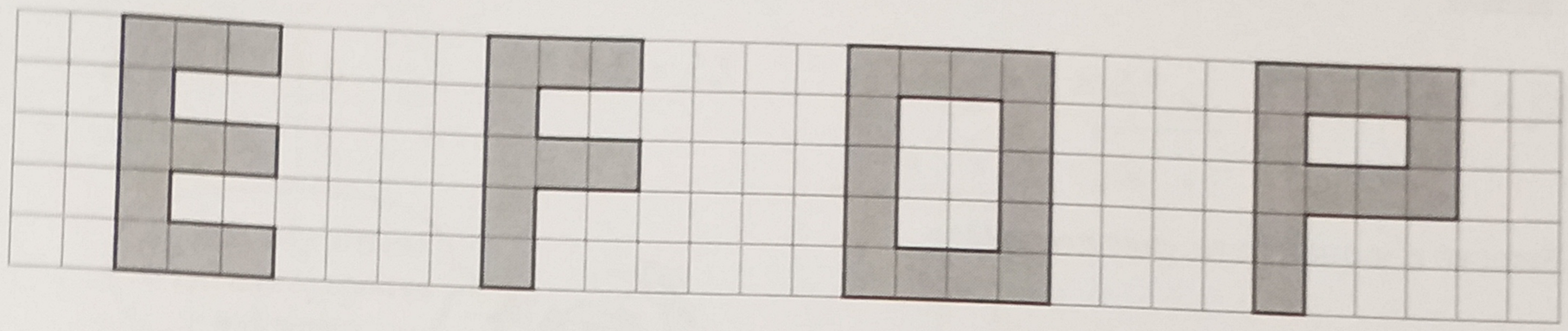

Relie chaque lettre à son aire.

9 carreaux | 11 carreaux | 12 carreaux | 14 carreaux

2

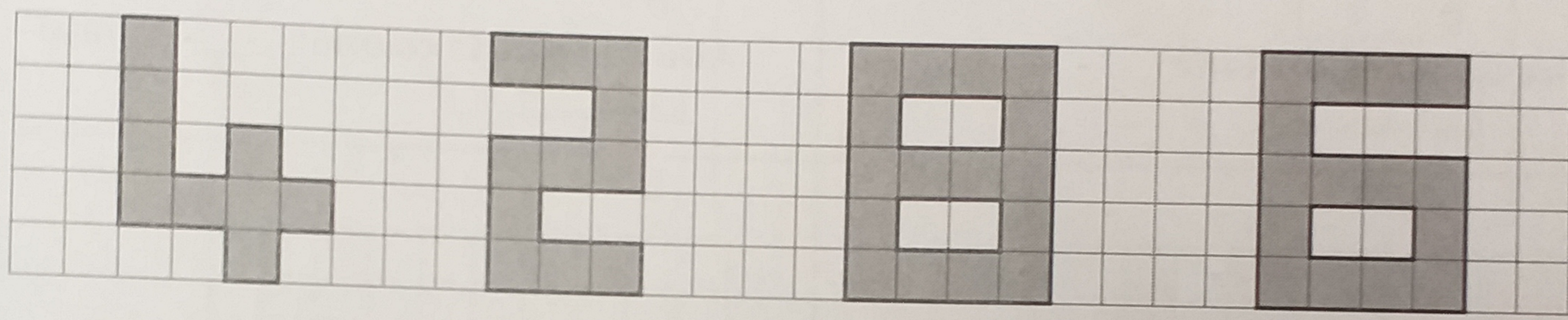

Trouve l'aire de chaque figure.

..... carreaux ..... carreaux ..... carreaux ..... carreaux

3 **Trace** une figure dont l'aire vaut ...

- 7 carreaux.

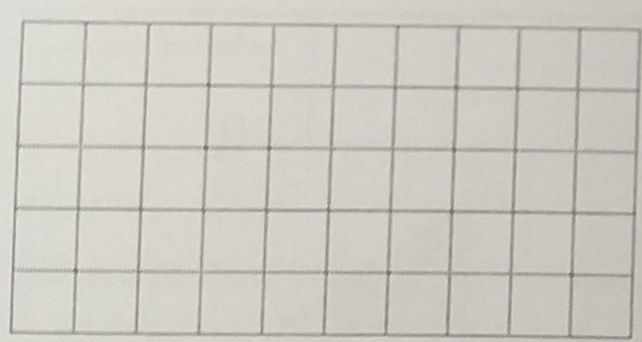

- 10 carreaux.

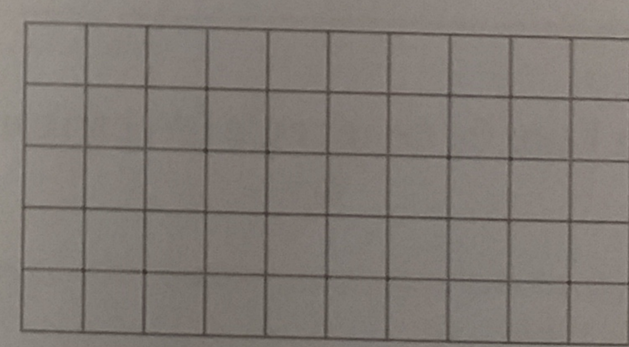

4

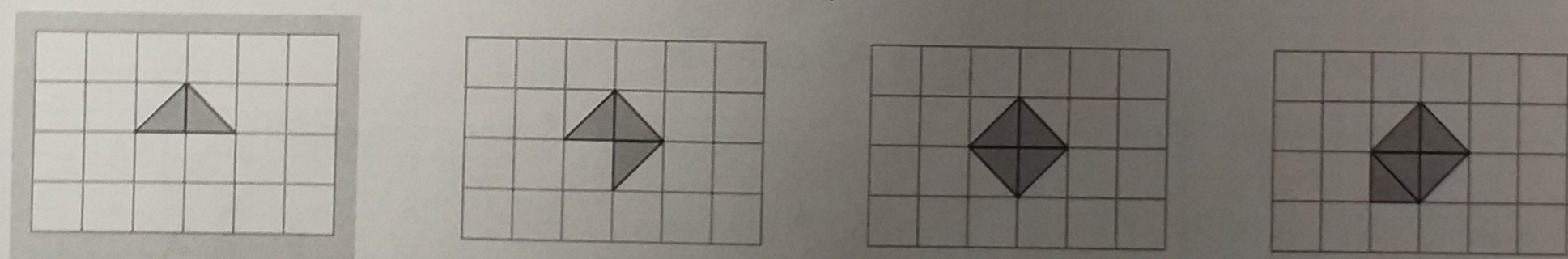

L'aire d'un petit triangle vaut 0,5 carreau.
Écris l'aire de chaque figure, comme dans l'exemple.

1 carreau ..... carreau ..... carreaux ..... carreaux

© BORDAS/SEJER – Photocopie autorisée pour une classe seulement.