2 Écris le nombre qui vient juste avant et le nombre qui vient juste après.

61	62	63
.....	66	.....
.....	71	.....
.....	68	.....
.....	74	.....
.....	65	.....
.....	70	.....
.....	78	.....
.....	77	.....

3 Écris les nombres qui manquent dans les étiquettes.

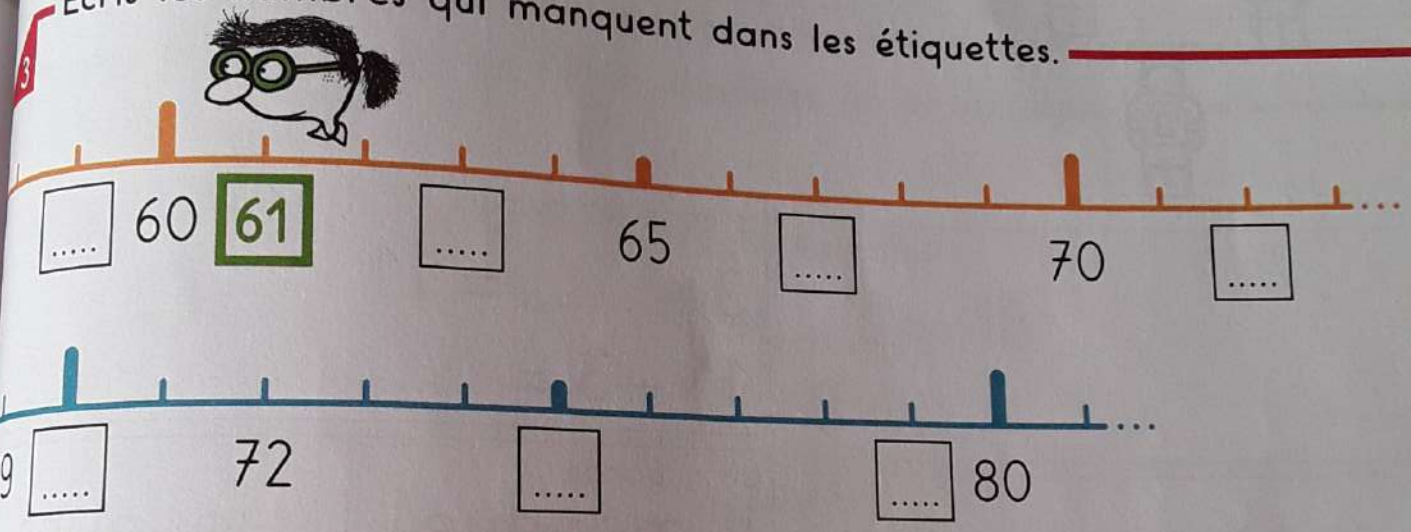

4 Entoure le nombre le plus grand.

60+4	70+2	60+19	78
7d et 6u	6d et 9u	60+15	70+4
60+9	71	60+9	70+5