Les moitiés

Date :

1 Dessine la moitié du nombre indiqué dans une case et l'autre moitié dans l'autre case.

6 → La moitié de 6, c'est : 3

10 → La moitié de 10, c'est : _____

8 → La moitié de 8, c'est : _____

4 → La moitié de 4, c'est : _____

2 Sur chaque guirlande, colorie la moitié des lampions en jaune et l'autre moitié en bleu.

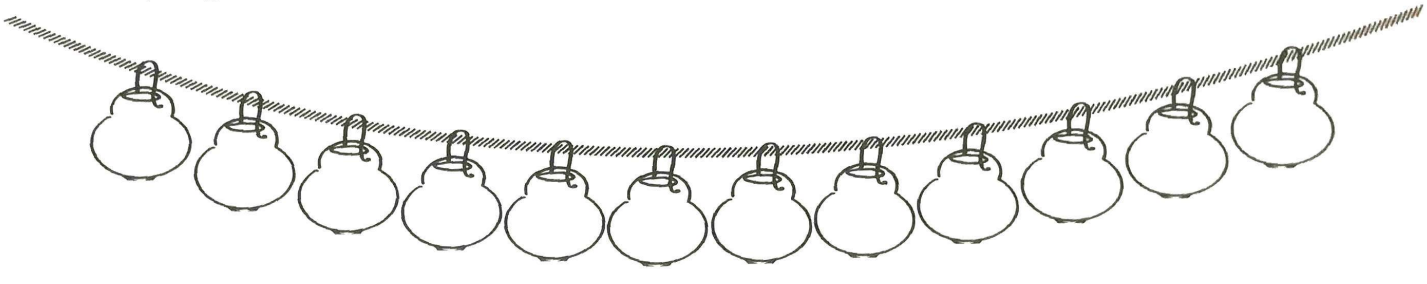

La moitié de 12, c'est : _____

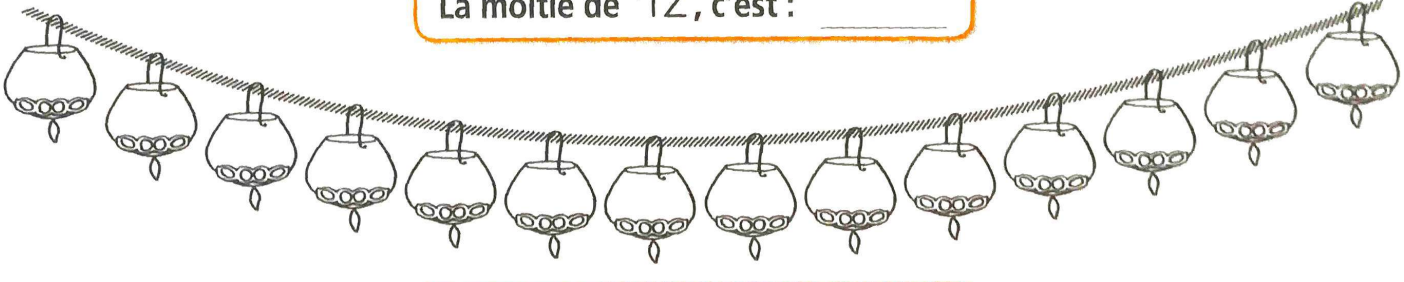

La moitié de 14, c'est : _____