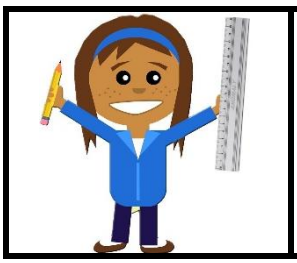

# CALCULS d'AIRES ★★

| | | | | |
|---|---|---|---|---|
| 1 | 2 | 3 | 4 | 5 |
| 6 | 7 | 8 | 9 | 10 |
| 11 | 12 | 13 | 14 | 15 |

## Comment faire ?

L'aire est la **mesure d'une surface** dans une unité d'aire (par exemple le carreau d'un quadrillage, le centimètre carré cm²).

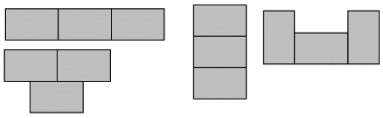

Des surfaces différentes peuvent avoir la même aire.

**Formules :**

| | |
|---|---|
| 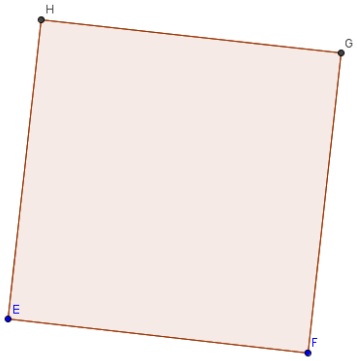 Longueur du côté | 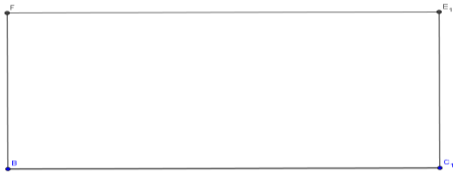 largeur<br>Longueur |
| **AIRE** = longueur du côté x longueur du côté | **AIRE** = **L**ongueur x **l**argeur = L x l |

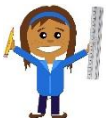

# CALCULS D'AIRES★★ 1

**Classe les surfaces de la plus petite aire (3) à la plus grande aire (1)**

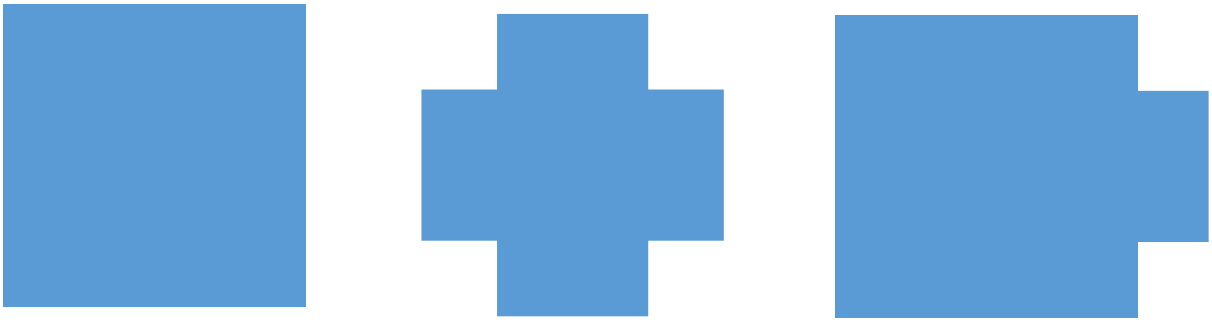

… … …

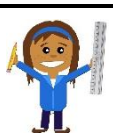

# CALCULS D'AIRES★★ 2

**Cherche l'aire de la figure :**

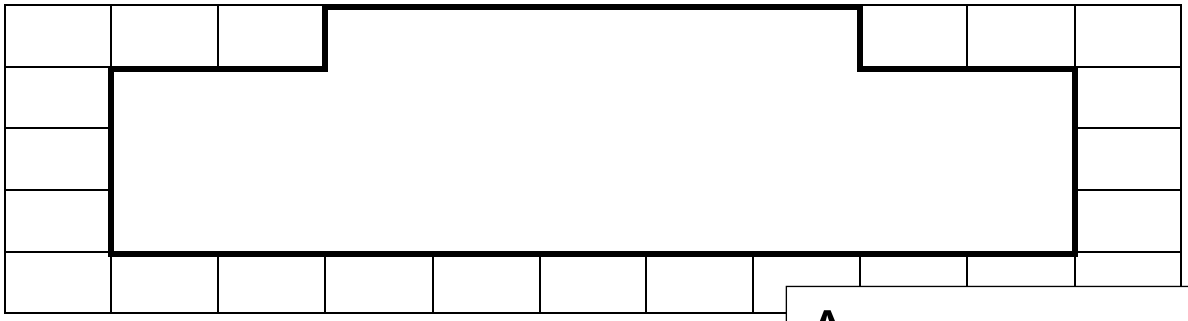

A = … carreaux

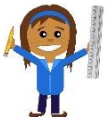

# CALCULS D'AIRES★★ 3

**Cherche l'aire de la figure :**

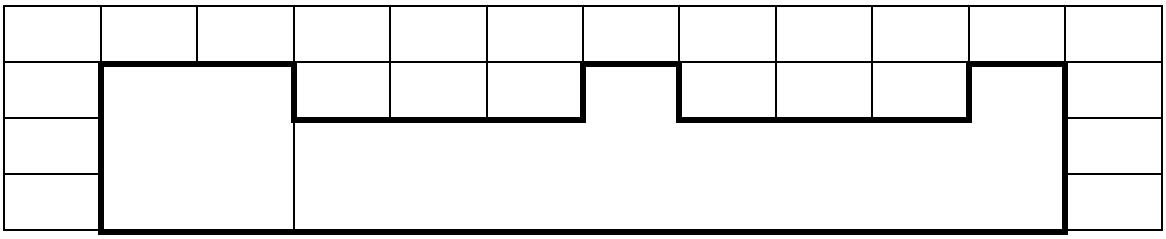

A = … carreaux

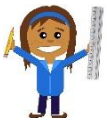

# CALCULS D'AIRES★★ 4

**Calcule l'aire du carré :**

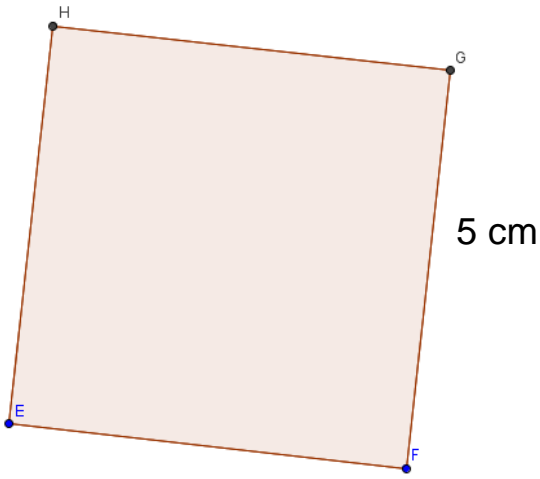


A = … cm²

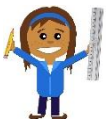

# CALCULS D'AIRES★★ 5

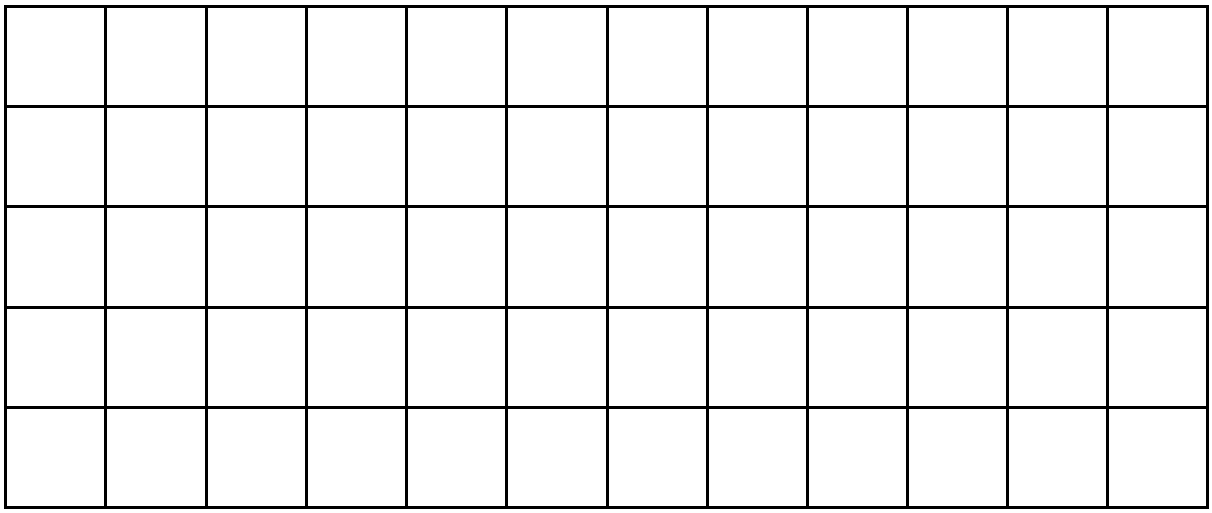

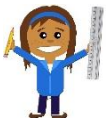

**Construis un rectangle dont l'aire mesure 18 carreaux :**

# CALCULS D'AIRES★★ 6

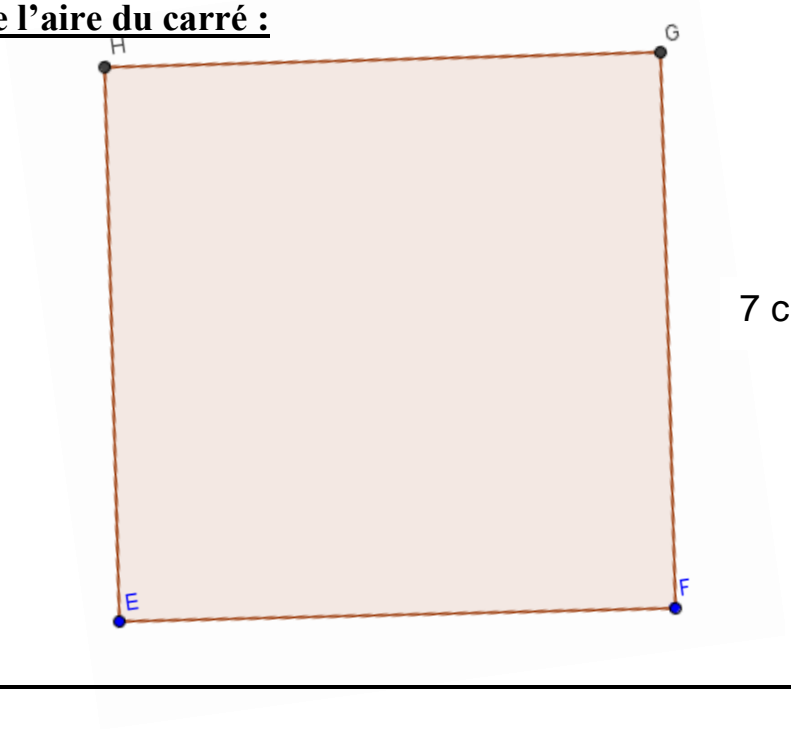

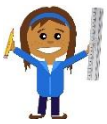

**Calcule l'aire du carré :**

7 cm

A = … cm²

# CALCULS D'AIRES★★ 7

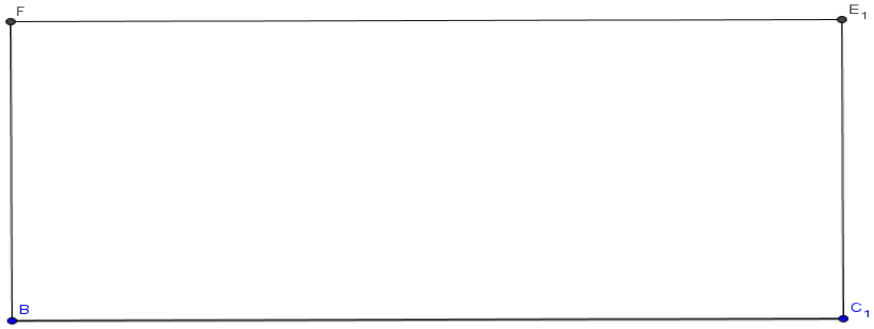

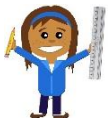

**Calcule l'aire du rectangle :**

4 cm

11 cm

A = … cm²

# CALCULS D'AIRES★★ 8

**Cherche la mesure manquante du rectangle:**

11 cm

… cm

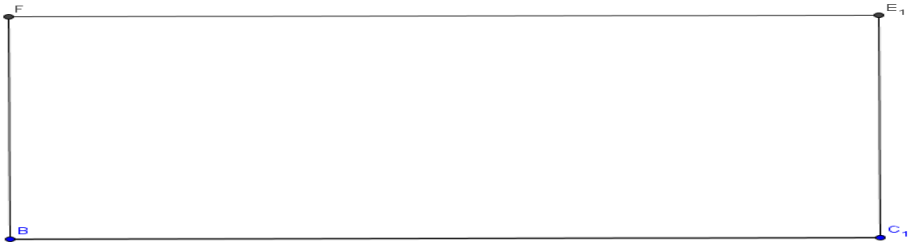


A = 33 cm²

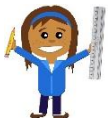

# CALCULS D'AIRES★★ 9

**Calcule l'aire de la figure :**

4 cm

8 cm

2 cm

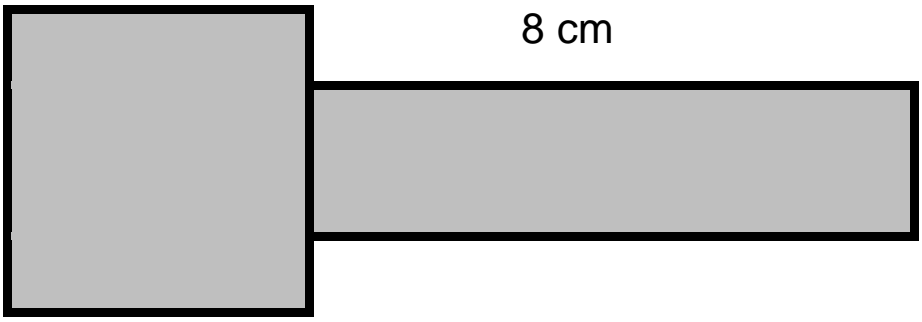

A = … cm²

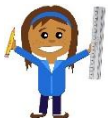

# CALCULS D'AIRES★★ 10

**Calcule l'aire de la figure :**

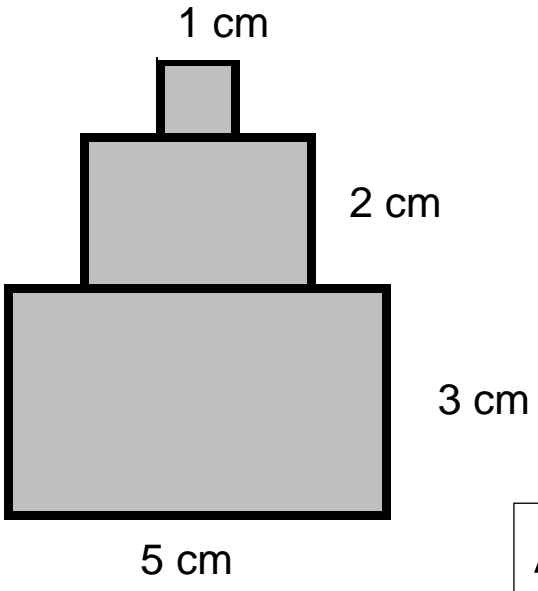


A = … cm²

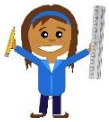

# CALCULS D'AIRES★★ 11

**Calcule l'aire de la figure :**

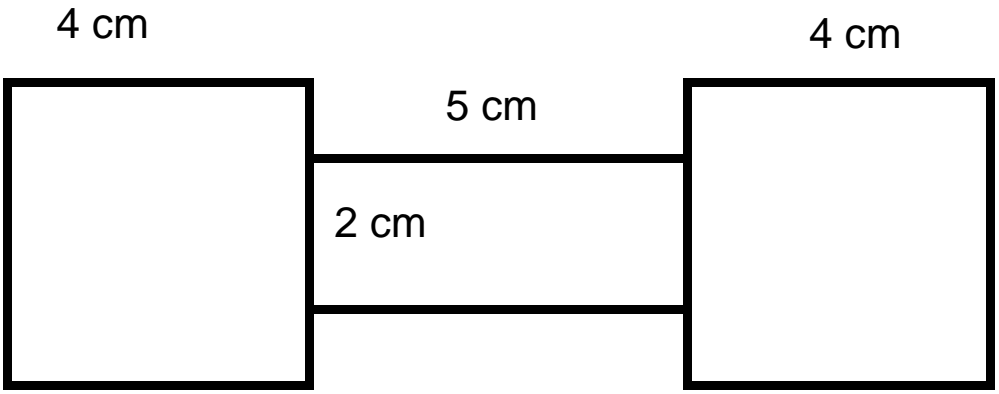


A = … cm²

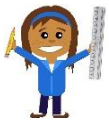

# CALCULS D'AIRES★★ 12

**Calcule l'aire de la figure :**

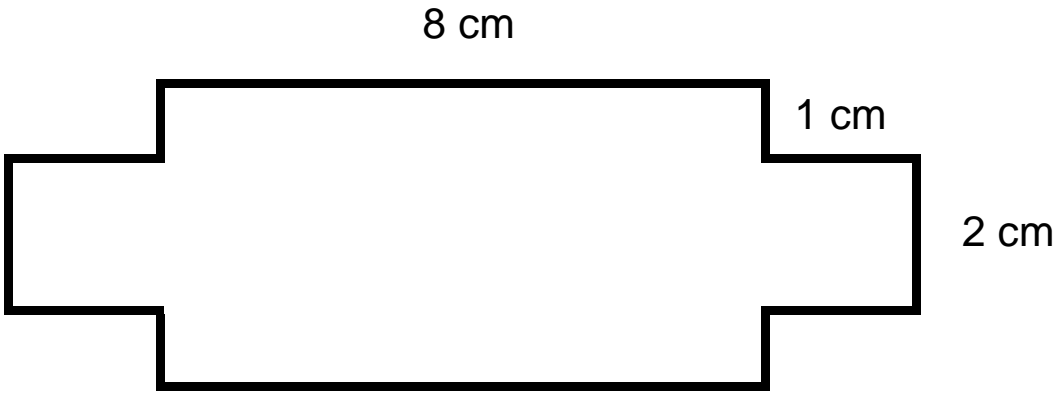


A = … cm²

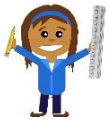

# CALCULS D'AIRES★★ 13

**Calcule l'aire de la figure :**

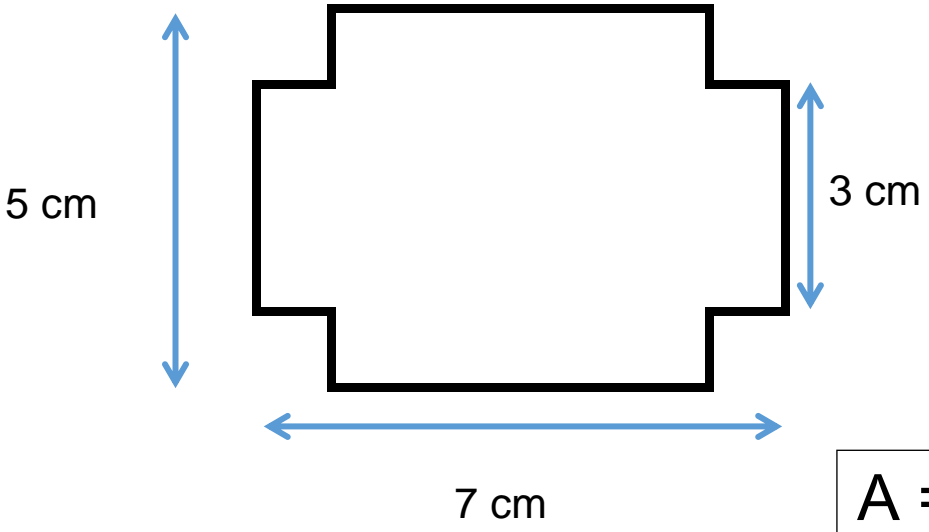


A = … cm²

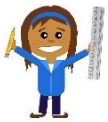

# CALCULS D'AIRES★★ 14

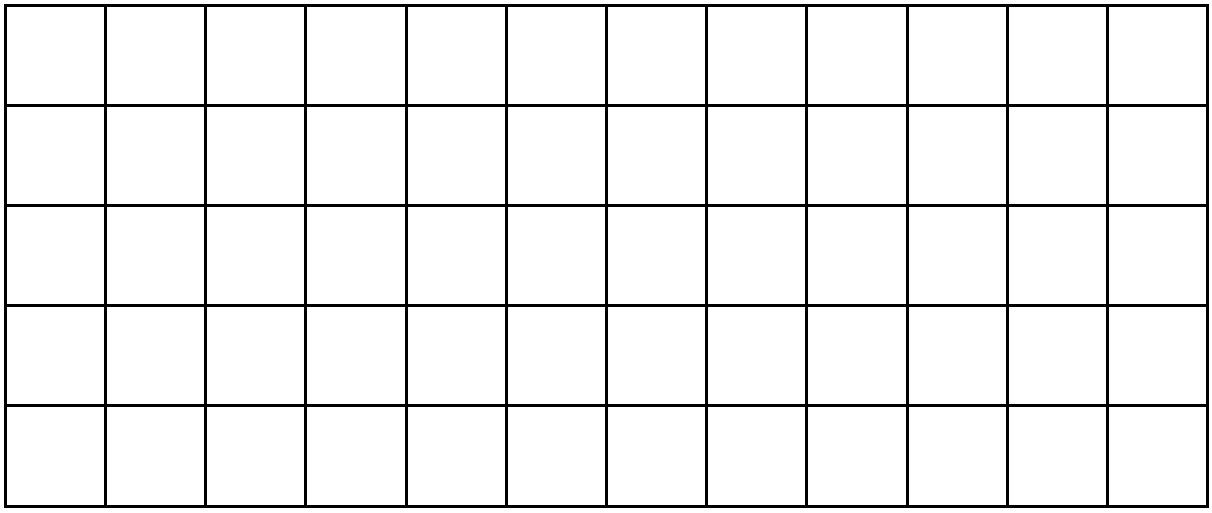

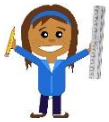

**Construis une figure comportant un carré et un rectangle dont l'aire totale fait 22 carreaux :**

# CALCULS D'AIRES★★ 15

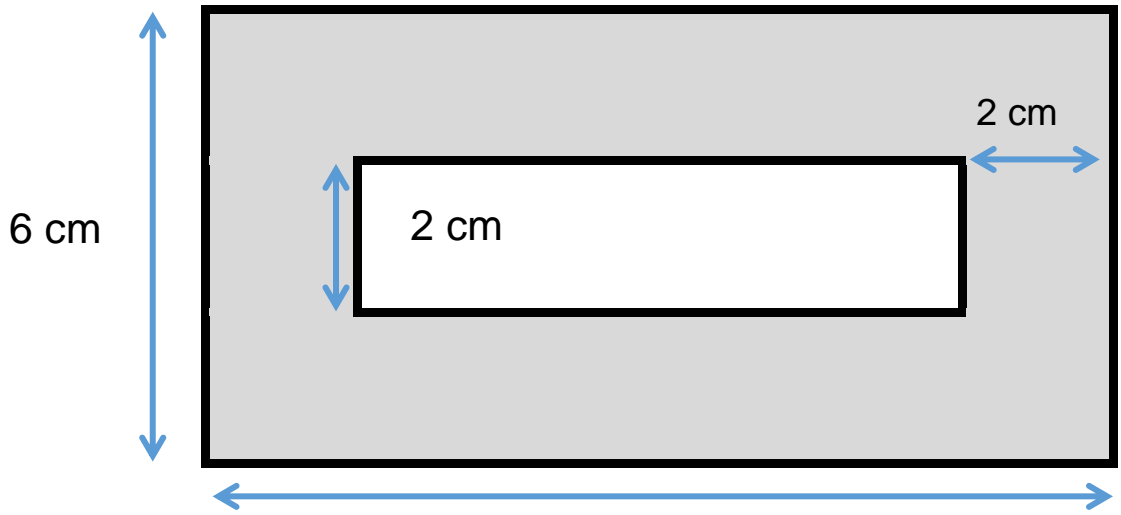

**Calcule l'aire de la figure grise :**

A = … cm²